СЕРИЯ "МАТЕМАТИКА"

СЛОЖЕНИЕ

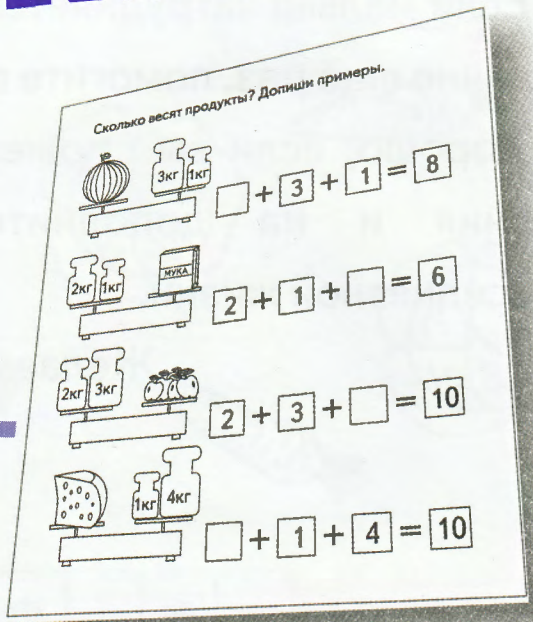

Уважаемые взрослые!

Как вызвать у ребенка - дошкольника интерес к математике?

В этом вам помогут книжки нашей математической серии.

Выполняя задания, ребенок сможет освоить действие сложения, научится решать примеры и задачи со знаком “плюс” .

Если малыш затрудняется, обязательно объясните задание ещё раз, помогите в выполнении.

Хорошо, если вы сможете закрепить полученные знания и на дополнительных занятиях и в повседневной жизни.

Желаем удачи!

Сколько у зайчика морковок? Сколько у зайчика капусты? Сосчитай и напиши.

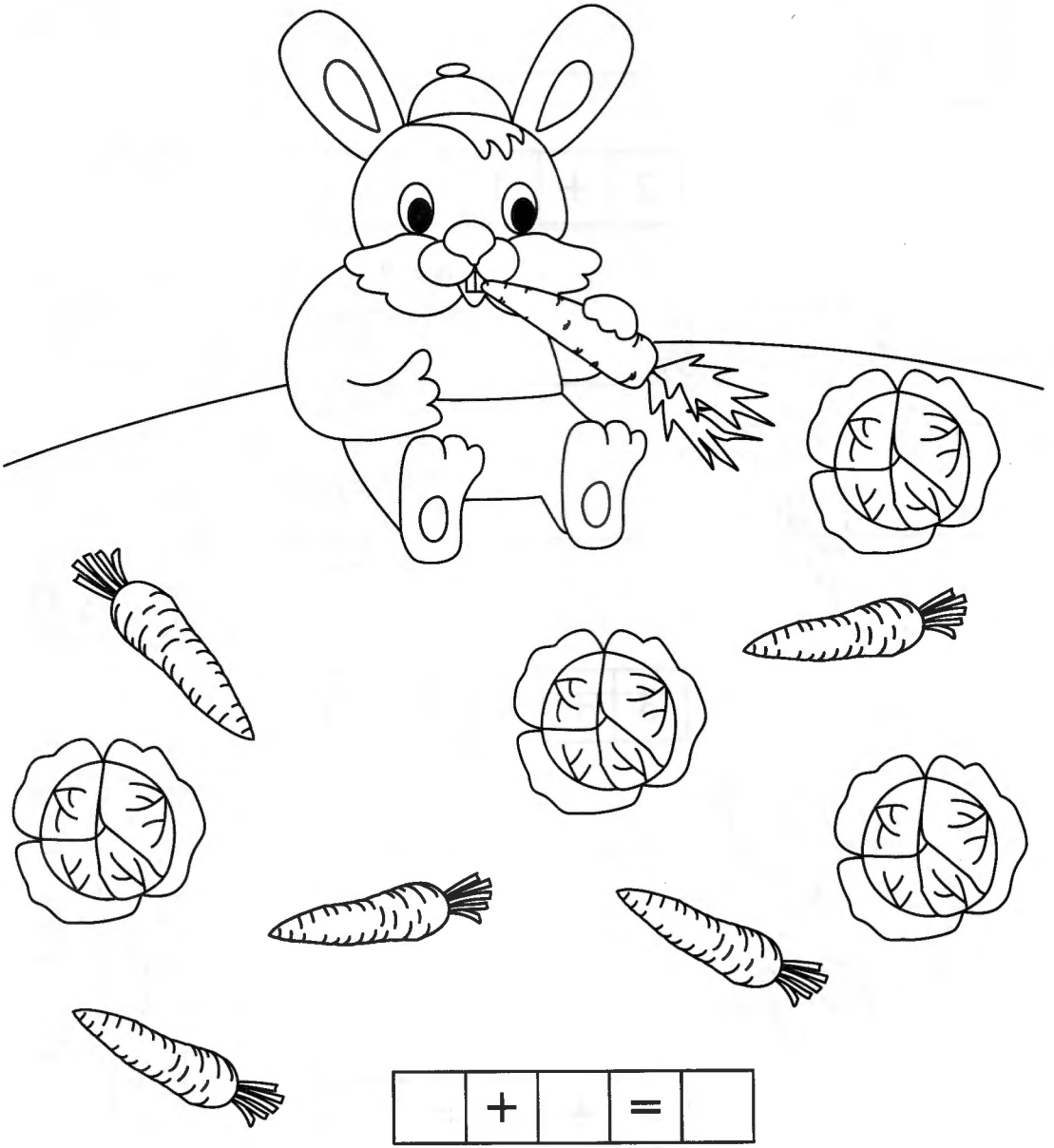

Реши примеры на сложение.

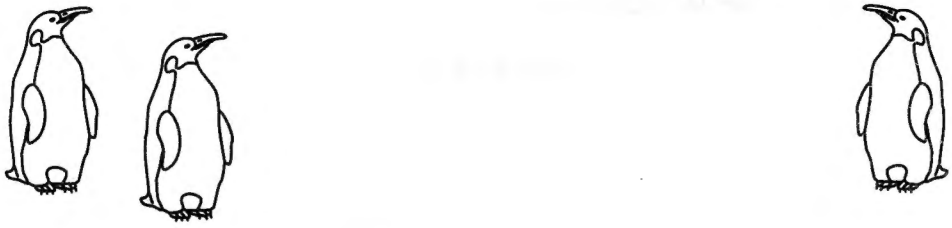

2	+	1	=	

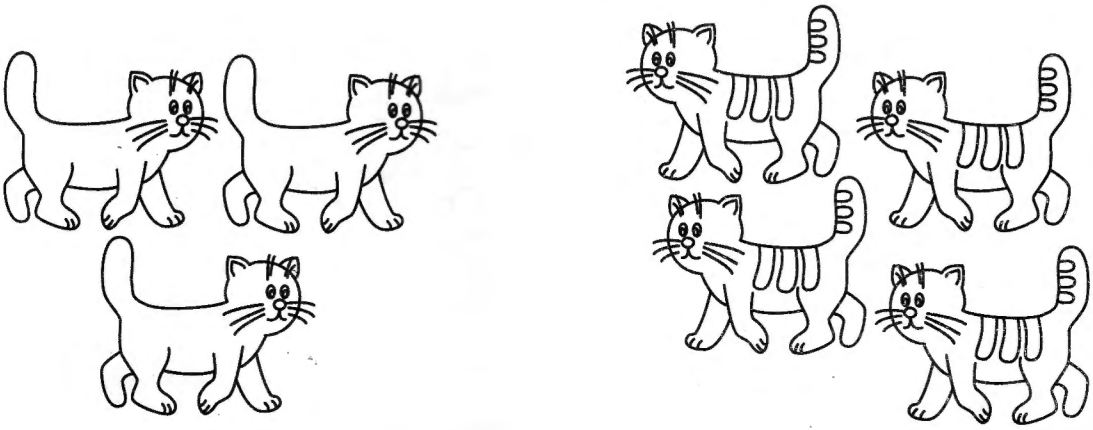

3	+	4	=	

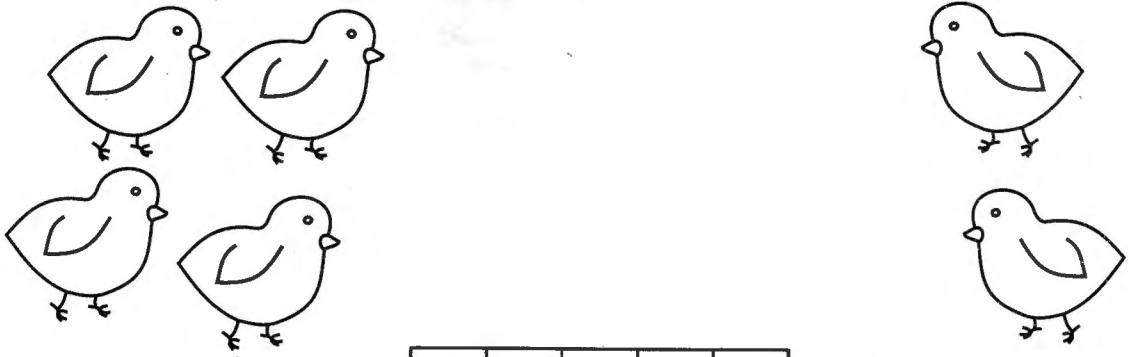

4	+	2	=	

Покажи с помощью рисунков решения примеров.

2+1	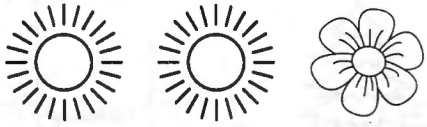
3+4	
5+2	
6+1	
8+2	
2+4	
3+5	
7+1	

1*

Реши примеры. Нарисуй ответы.

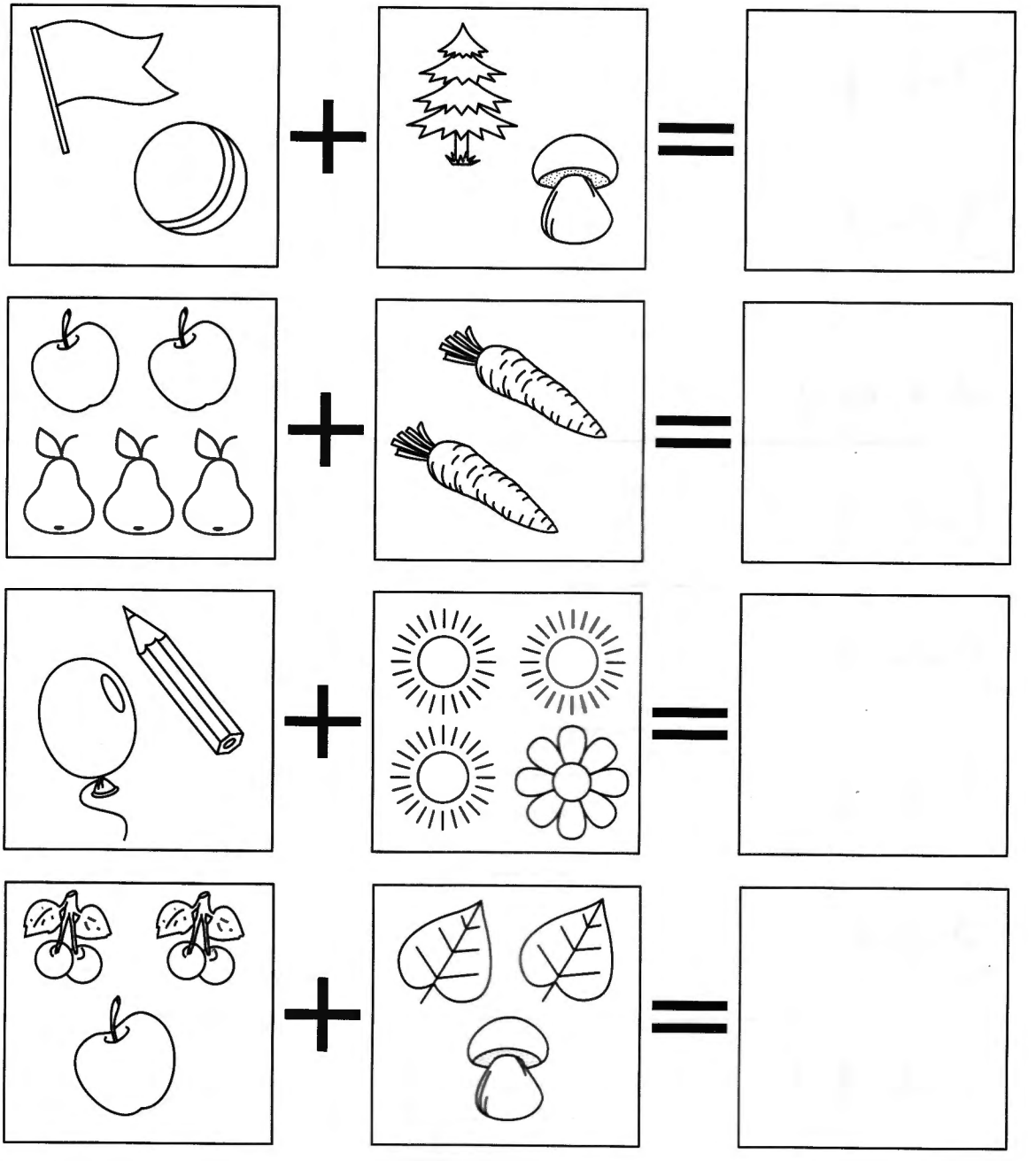

Сложи предметы на карточках домино. Запиши получившиеся примеры.

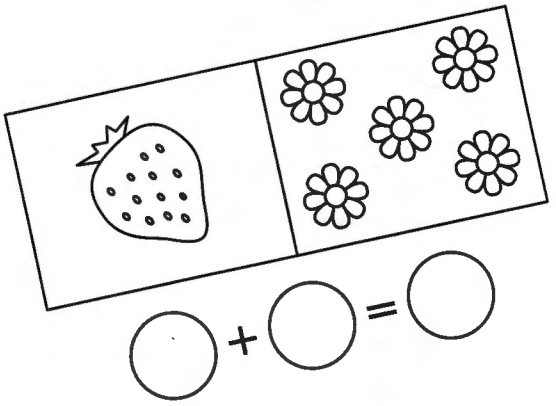

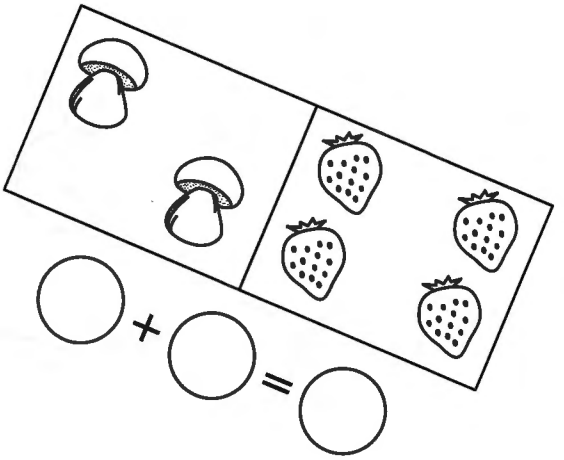

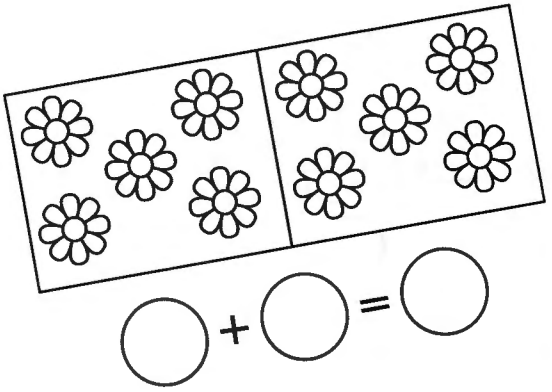

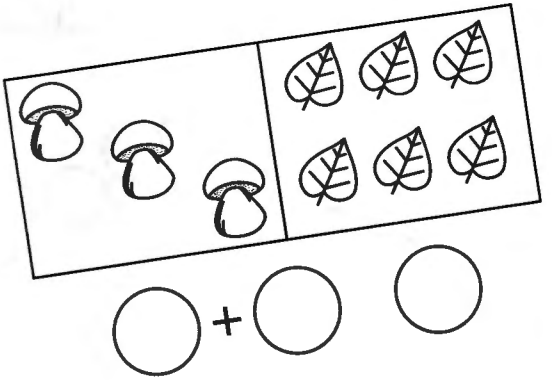

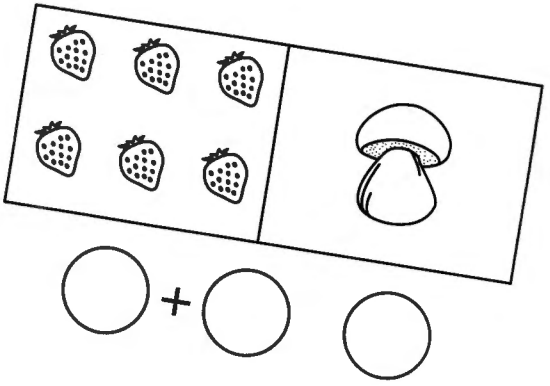

Сосчитай, сколько бусинок в каждых бусах.

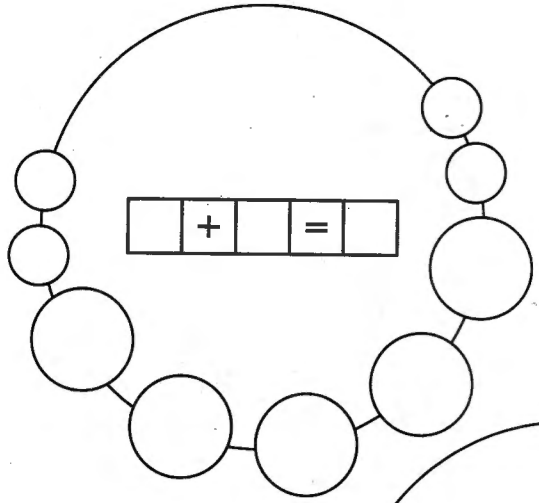

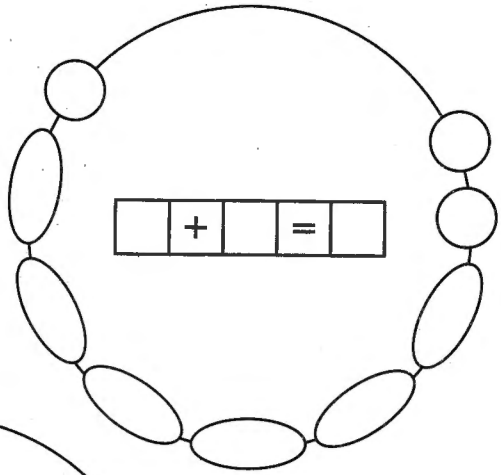

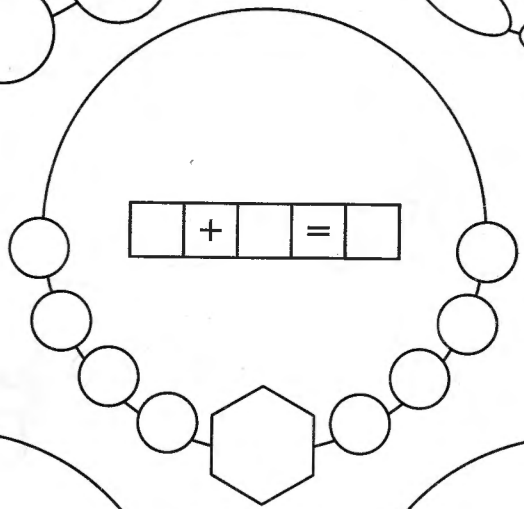

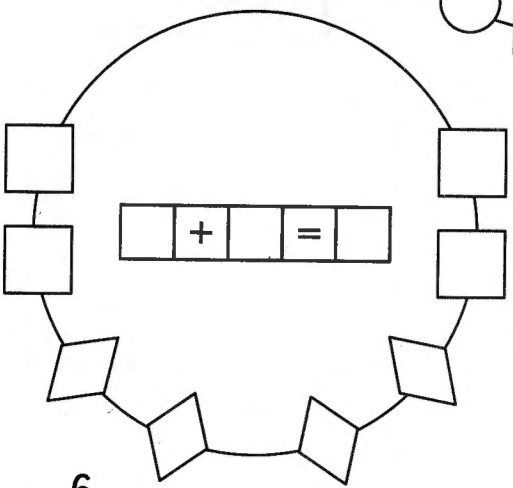

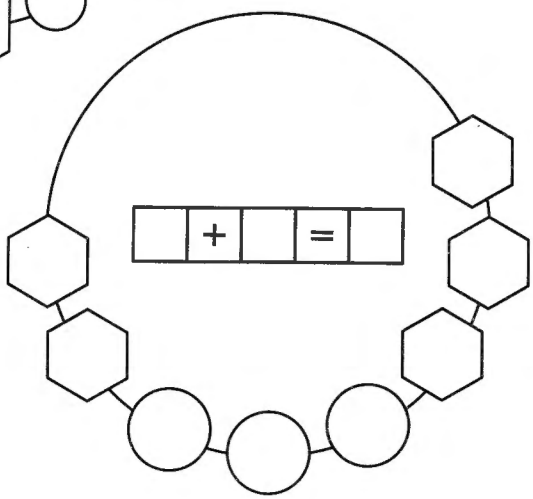

Впиши нужные цифры в математические цепочки.

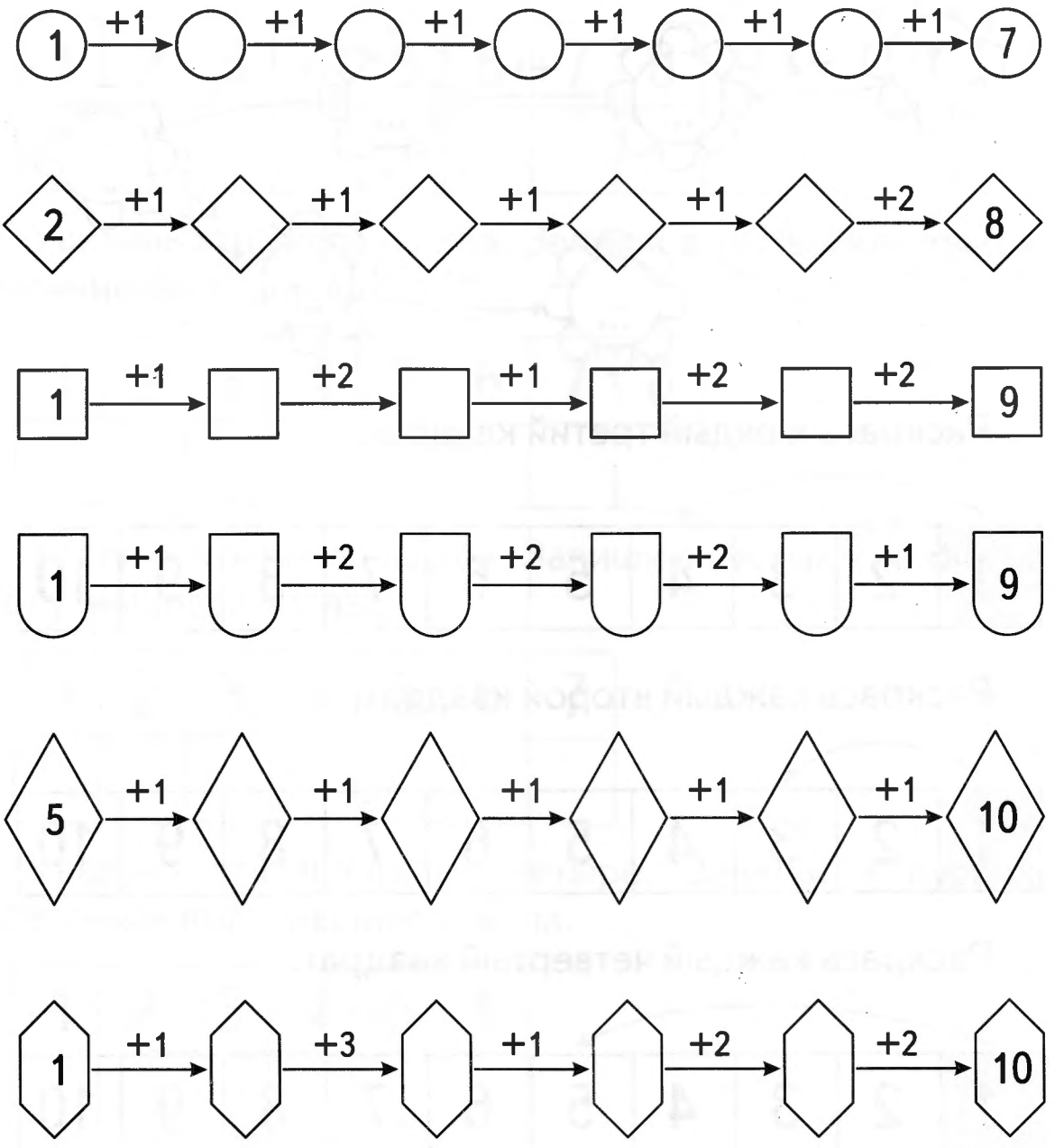

Реши математическую цепочку.

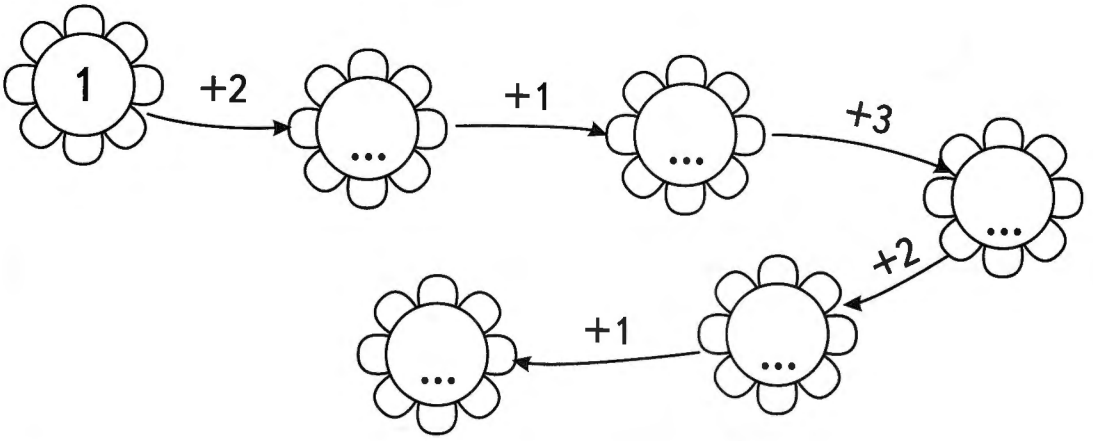

Раскрась каждый третий квадрат.

1	2	3	4	5	6	7	8	9	10

Раскрась каждый второй квадрат.

1	2	3	4	5	6	7	8	9	10

Раскрась каждый четвертый квадрат.

1	2	3	4	5	6	7	8	9	10

Увеличь эти числа на единицу. Запиши в пустых клеточках получившиеся числа.

1	2	3	4	5	6	7	8	9

Увеличь эти числа на два. Запиши в пустых клеточках получившиеся числа.

1	2	3	4	5	6	7	8

Увеличь эти числа на три. Запиши в пустых клеточках получившиеся числа.

1	2	3	4	5	6	7

Увеличь эти числа на четыре. Запиши в пустых клеточках получившиеся числа.

1	2	3	4	5	6

Допиши примеры, глядя на эти рисунки.

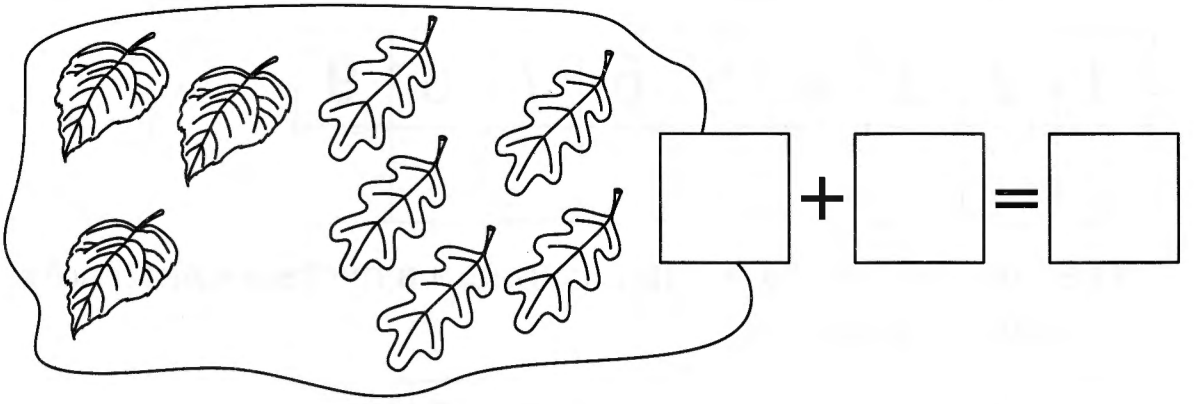

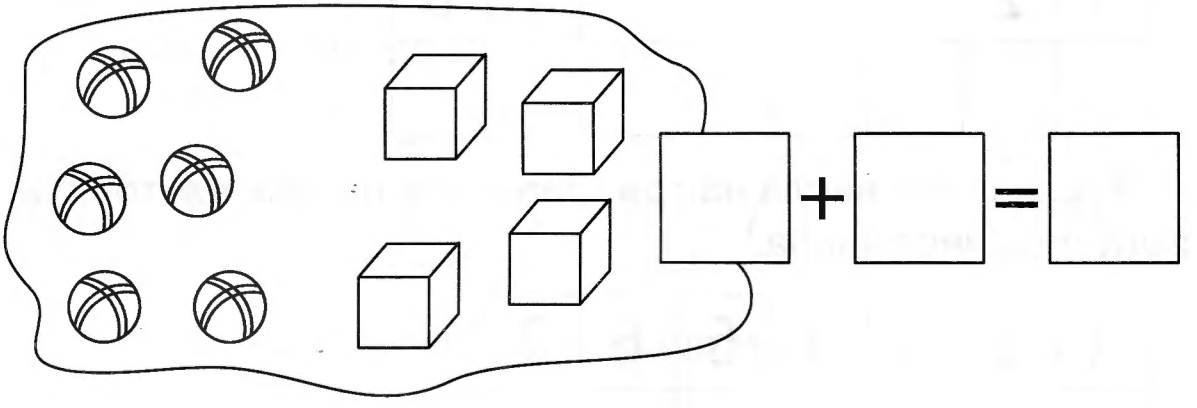

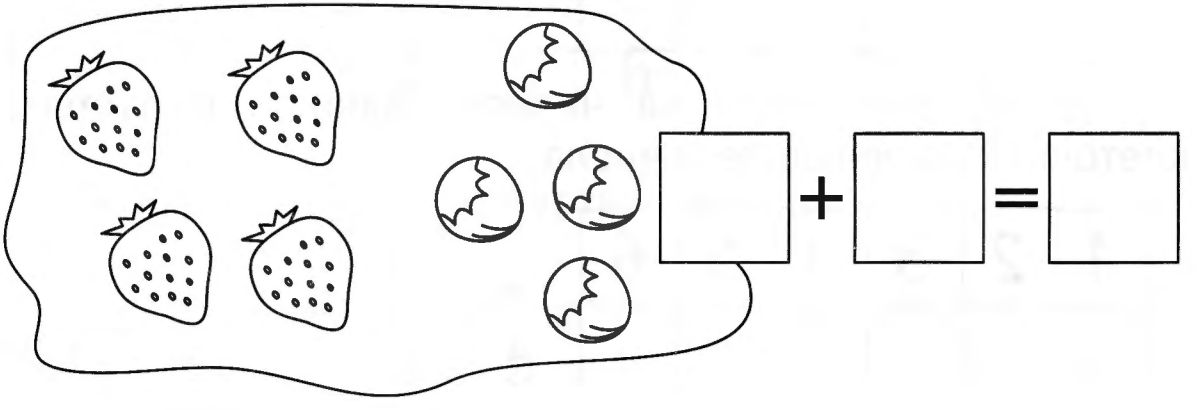

Допиши примеры, глядя на эти рисунки.

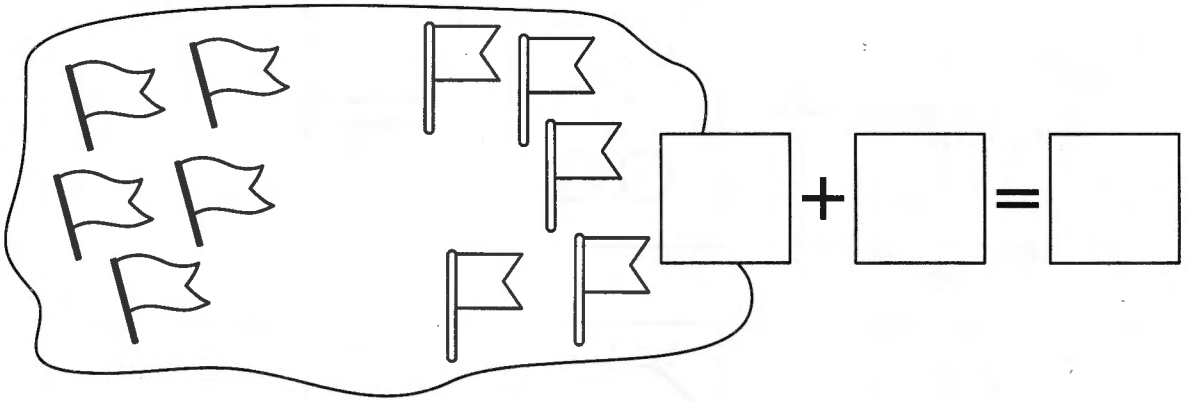

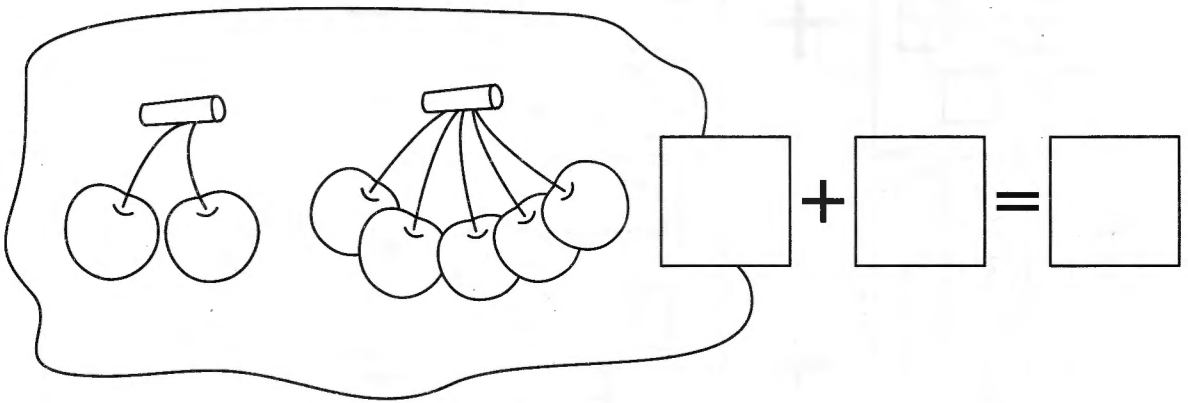

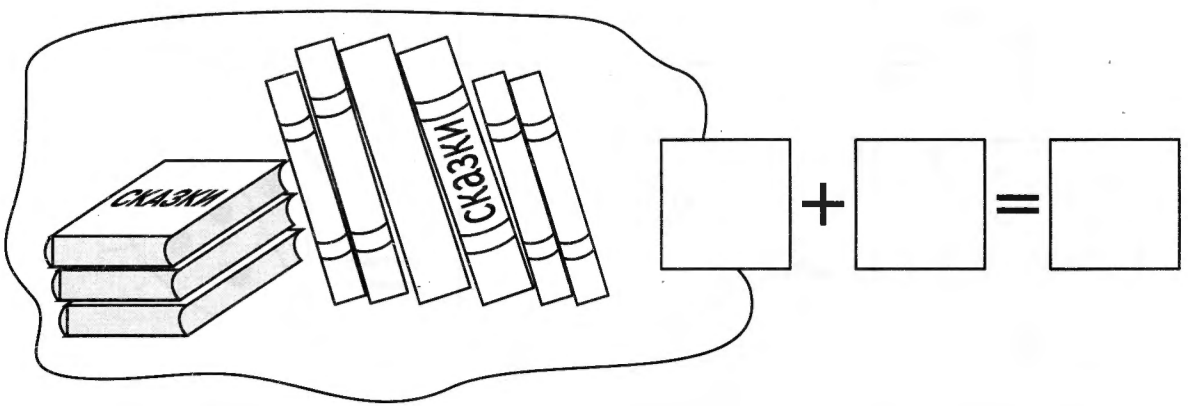

Реши примеры.

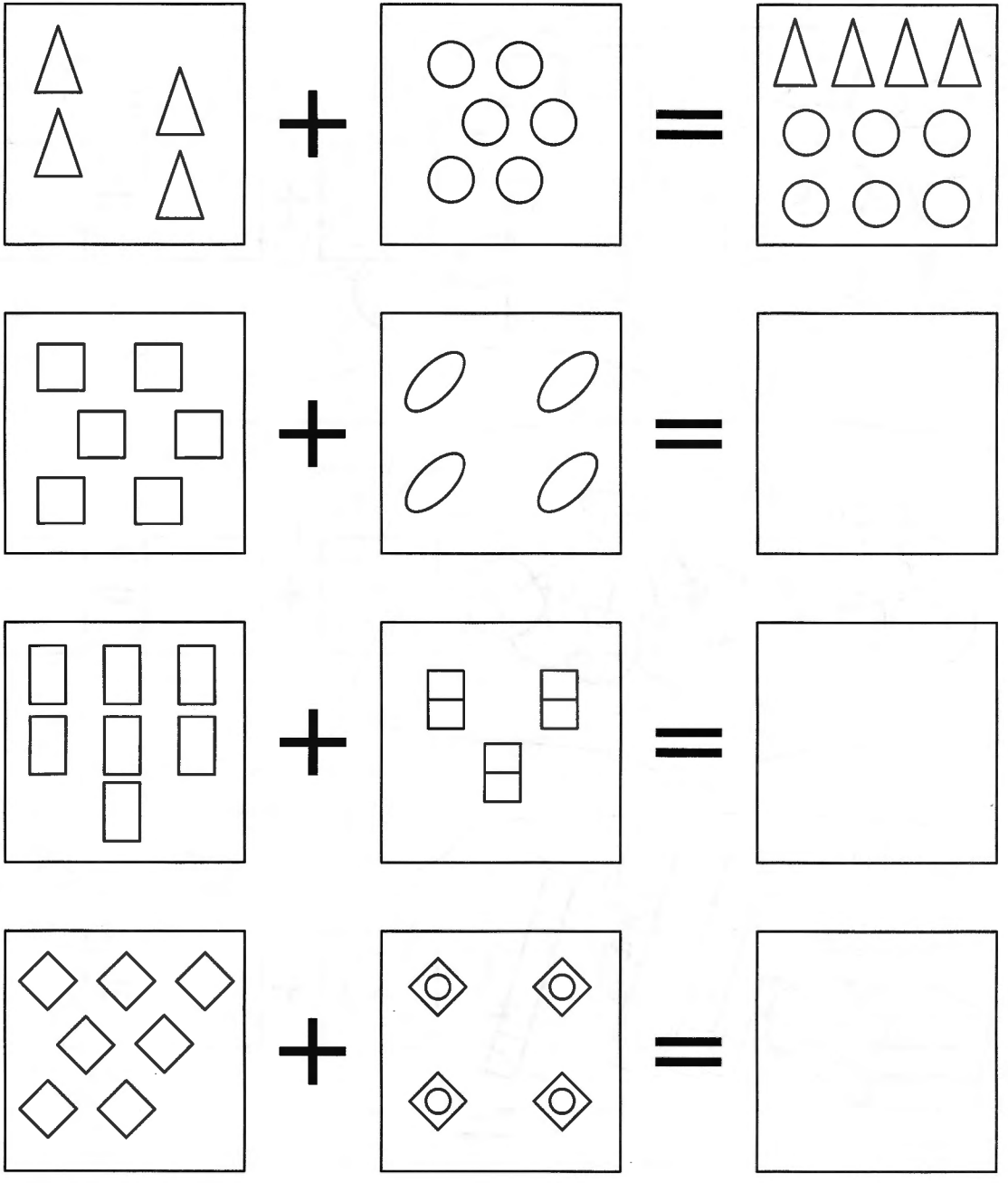

Сколько пятнышек у жуков на левой и правой половинке? Сосчитай и напиши.

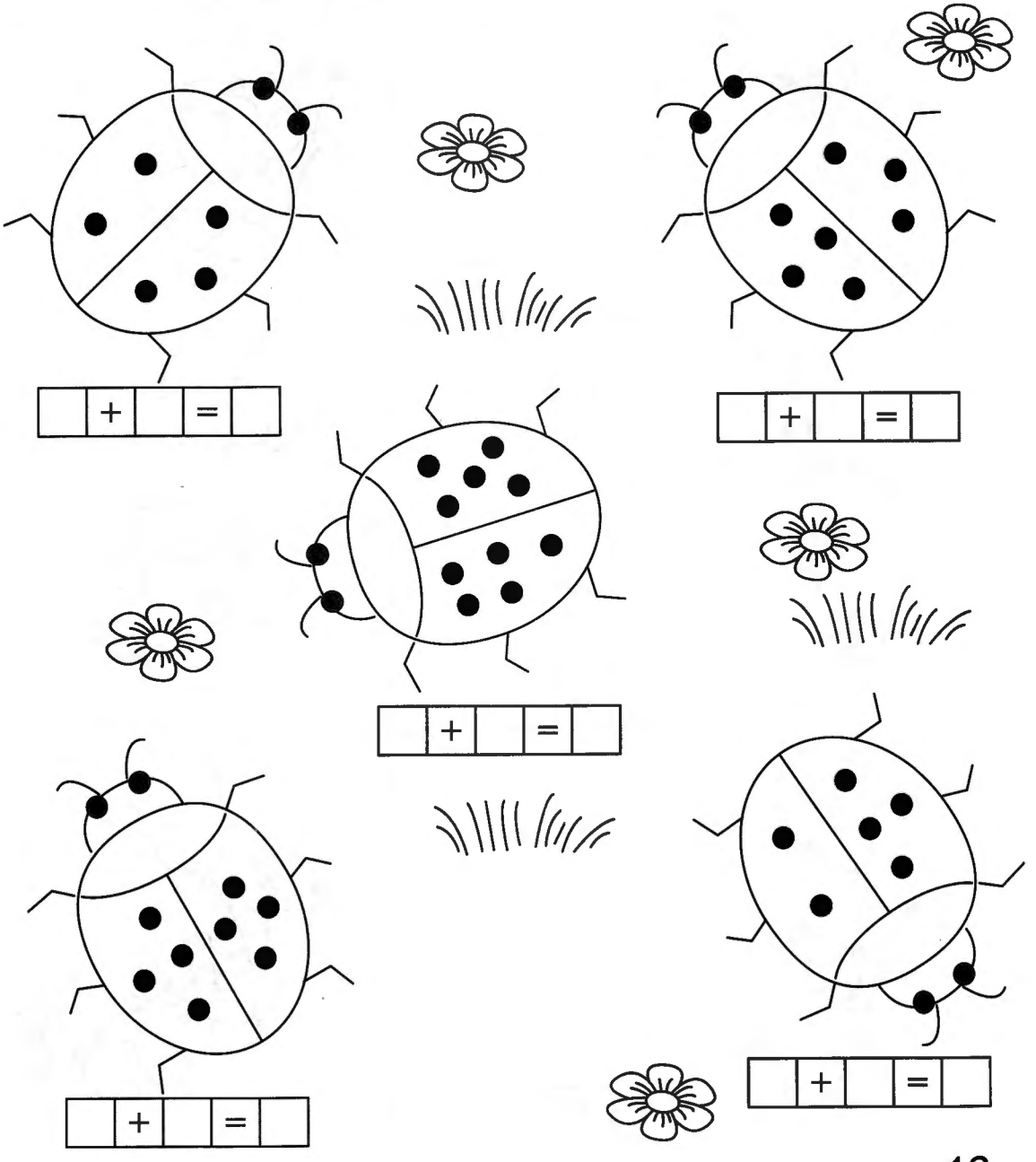

Сколько шариков у зверят? Сосчитай и напиши.

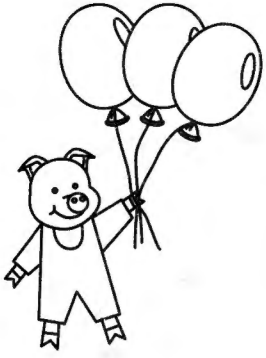

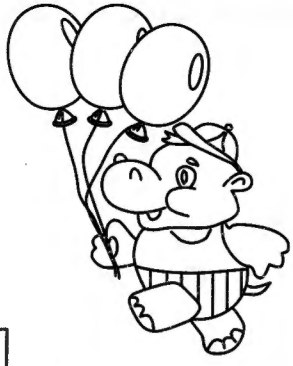

	+		=	

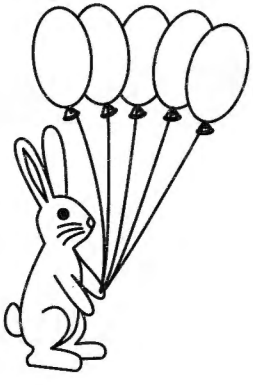

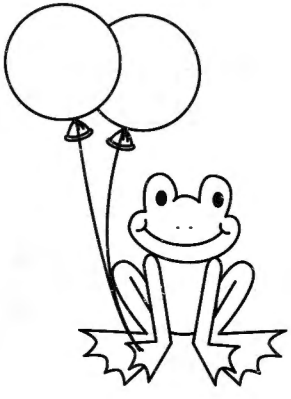

	+		=	

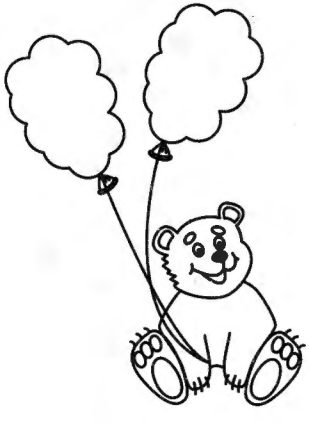

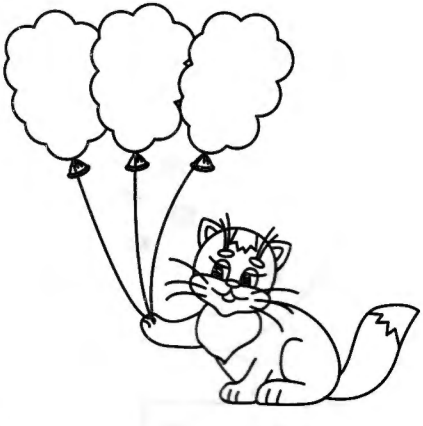

	+		=	

Реши примеры на сложение.

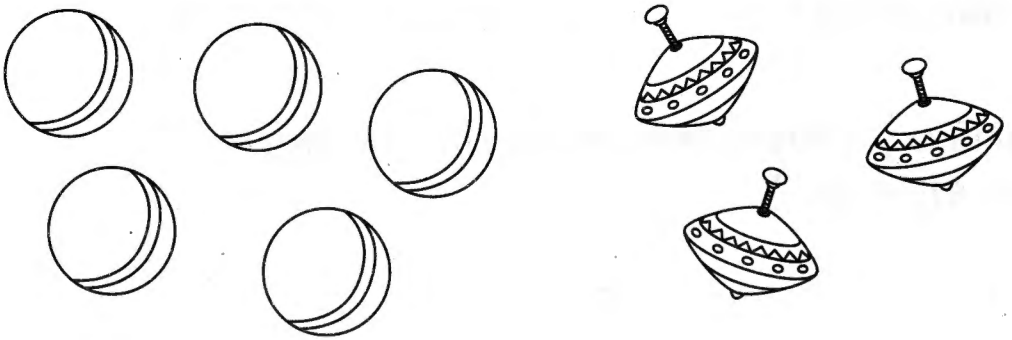

5	+	3	=	

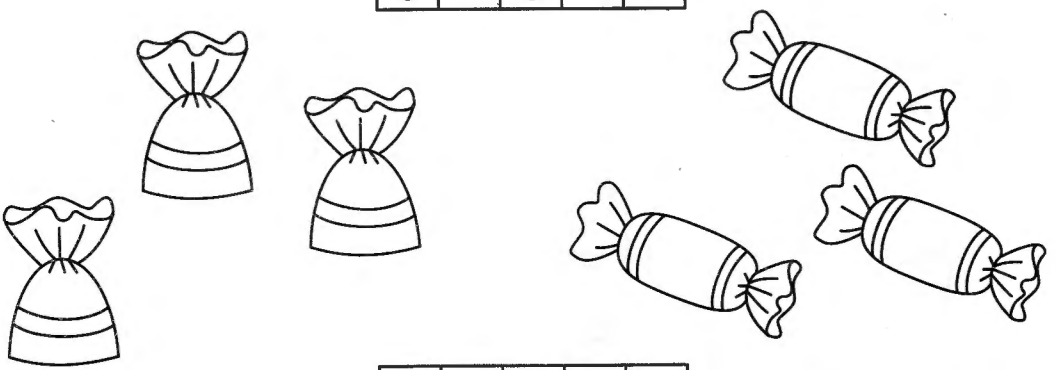

3	+	3	=	

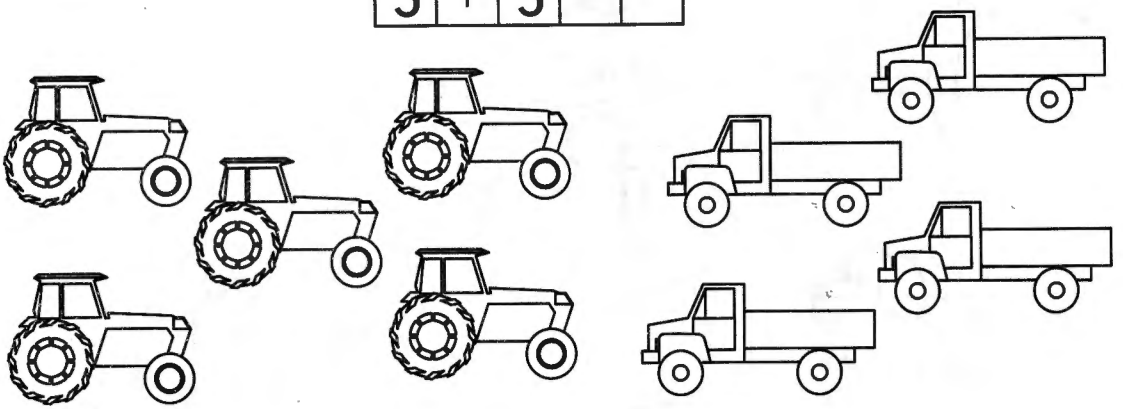

5	+	4	=	

Сколько у клоуна обезьян? Сколько собак? Сколько всего животных?

	+		=	

Сколько у клоуна мячей? Сколько обручей? Сколько всего предметов?

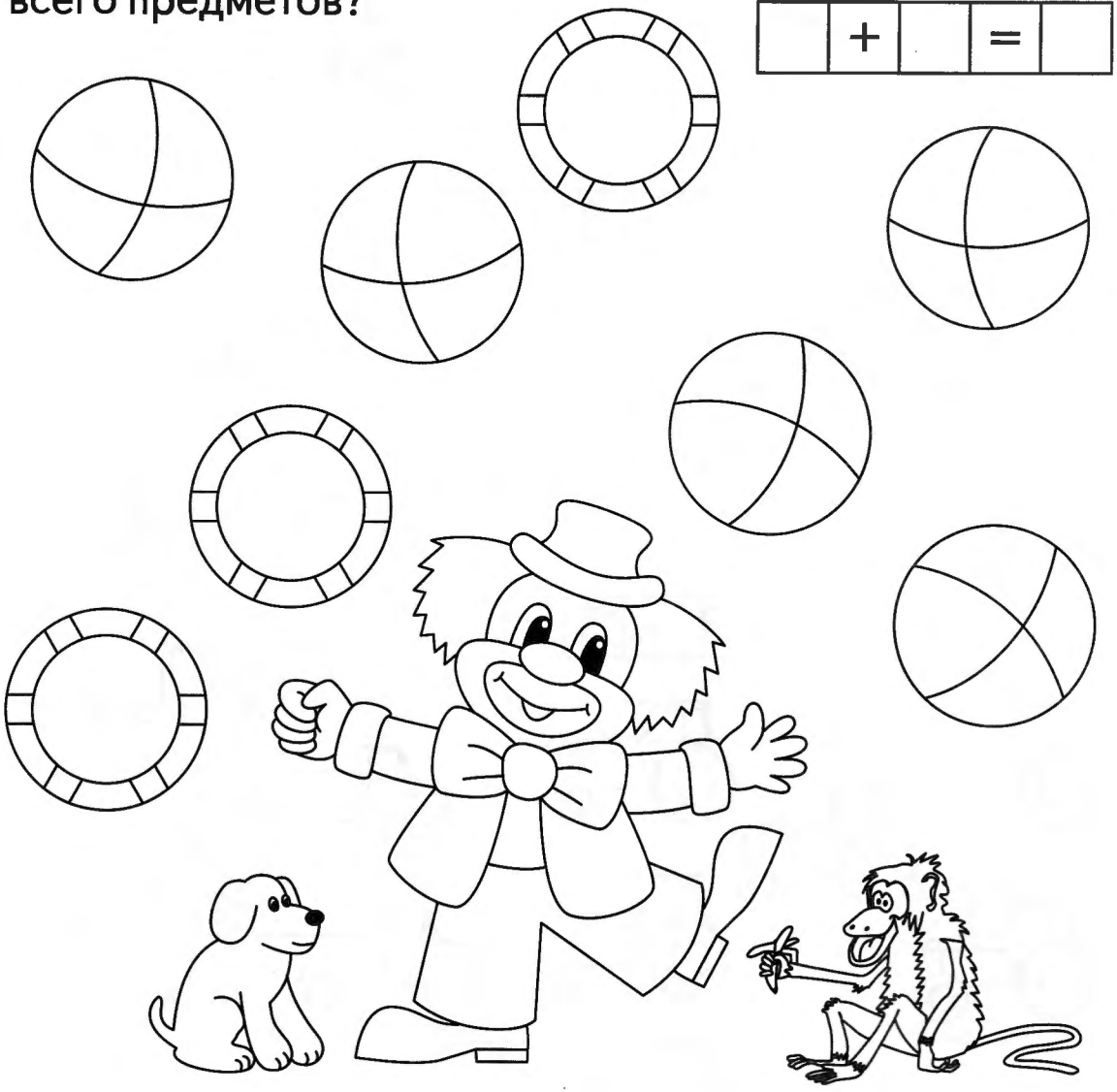

	+		=	

Найди ошибки в вычислениях. Рамочки с неправильными ответами раскрась зеленым карандашом.

5+2=7

4+3=6

3+3=6

8+2=9

6+2=8

9+1=10

2+7=10

1+4=5

2+8=10

3+4=7

7+1=9

Соедини каждый подарок со своей коробкой.

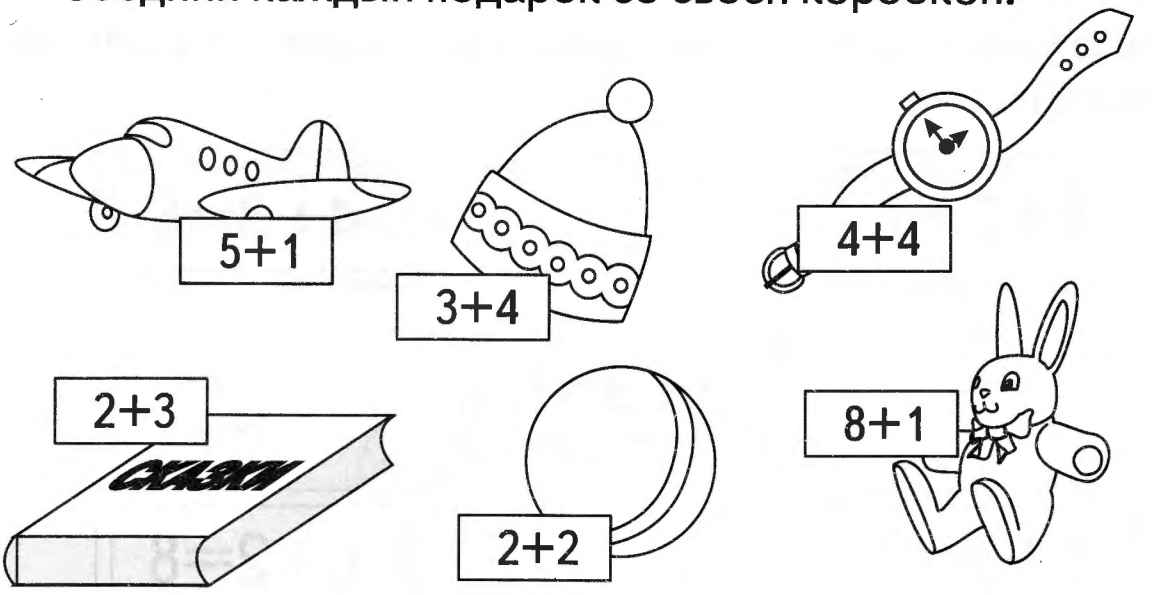

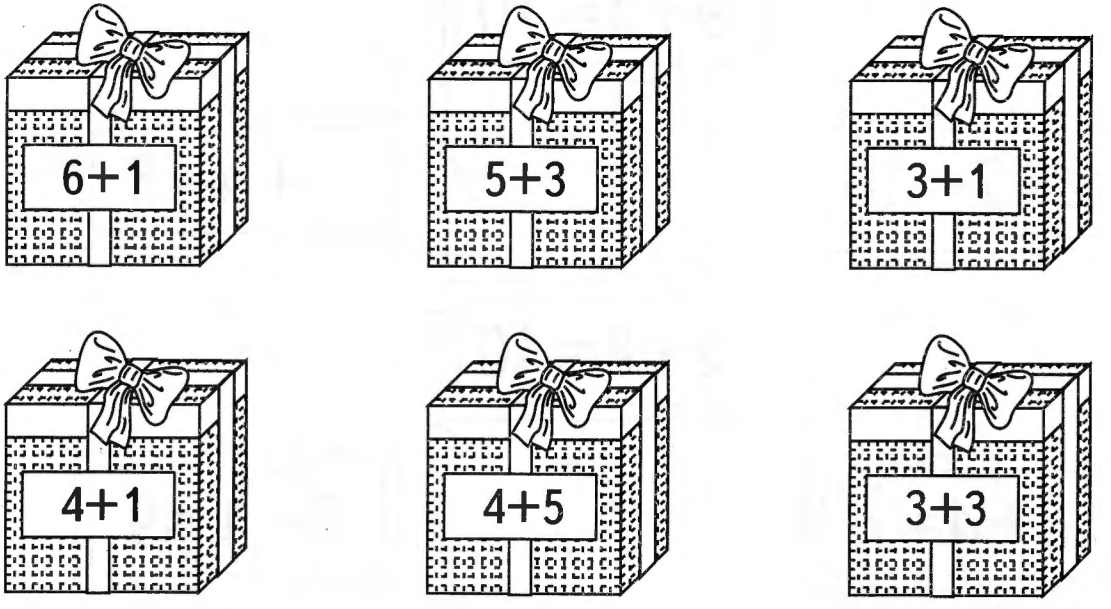

Реши примеры. Привяжи их при помощи ниточек к правильным ответам.

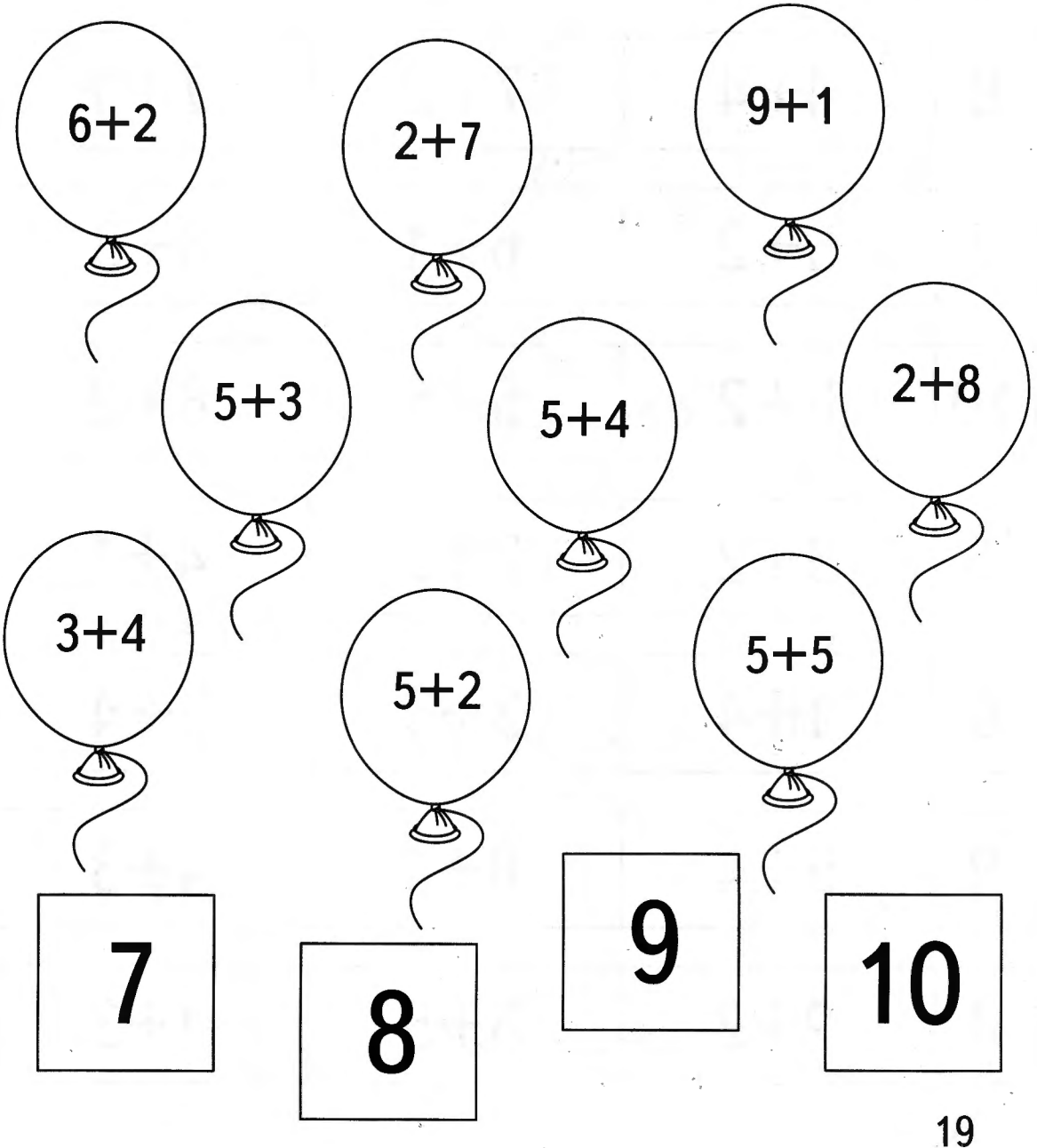

Результат сложения в каждом ряду не всегда равен цифре слева. Зачеркни лишнюю клеточку с неверными примерами.

8	4+4	7+2	7+1
7	5+2	6+1	3+3
10	6+2	5+5	8+2
5	3+2	2+2	4+1
6	1+4	3+3	2+4
9	5+4	8+1	4+3
4	2+2	3+5	1+3

Помоги машинкам доехать до своих гаражей.

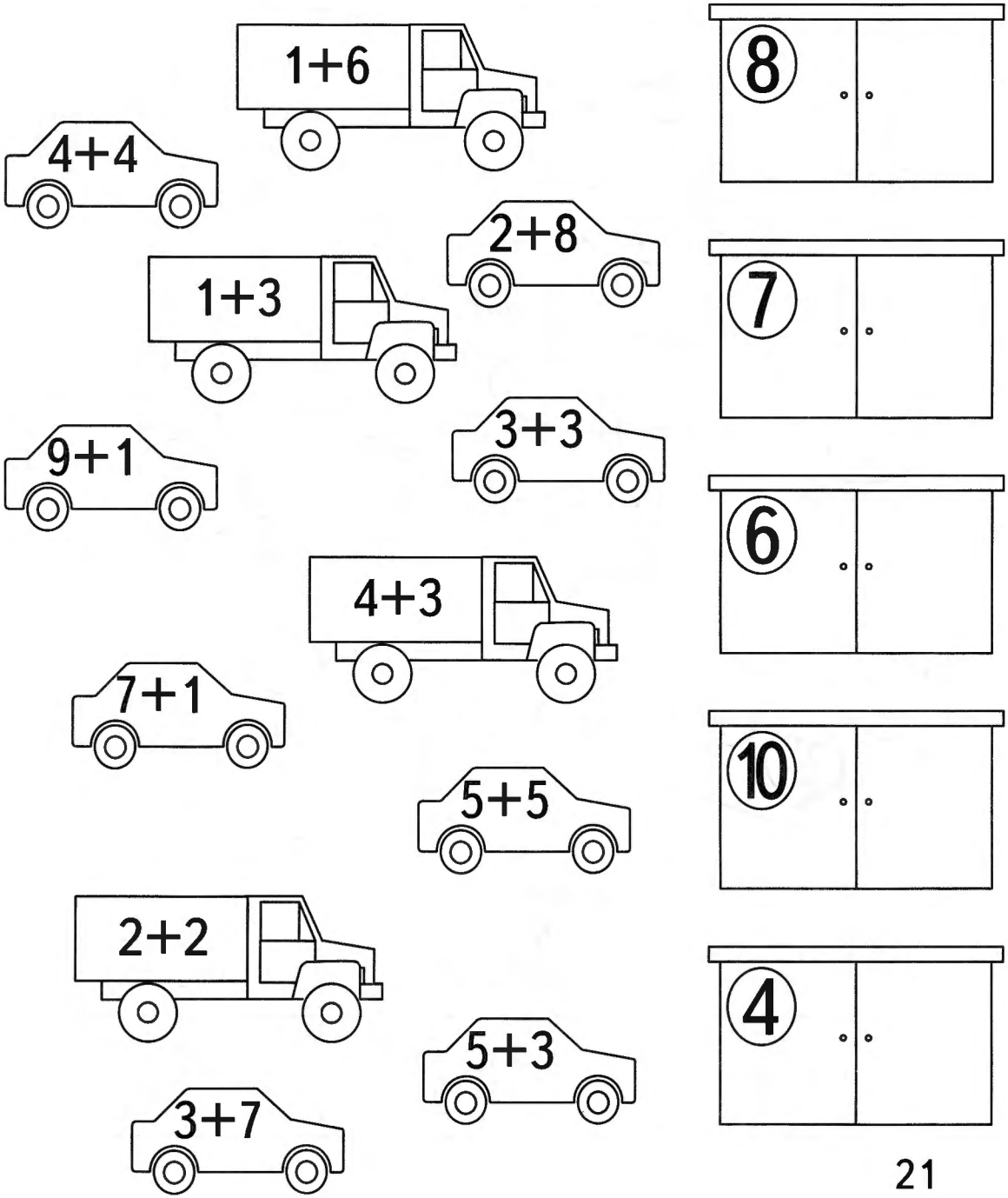

Помоги вертолетам приземлиться на свои места.

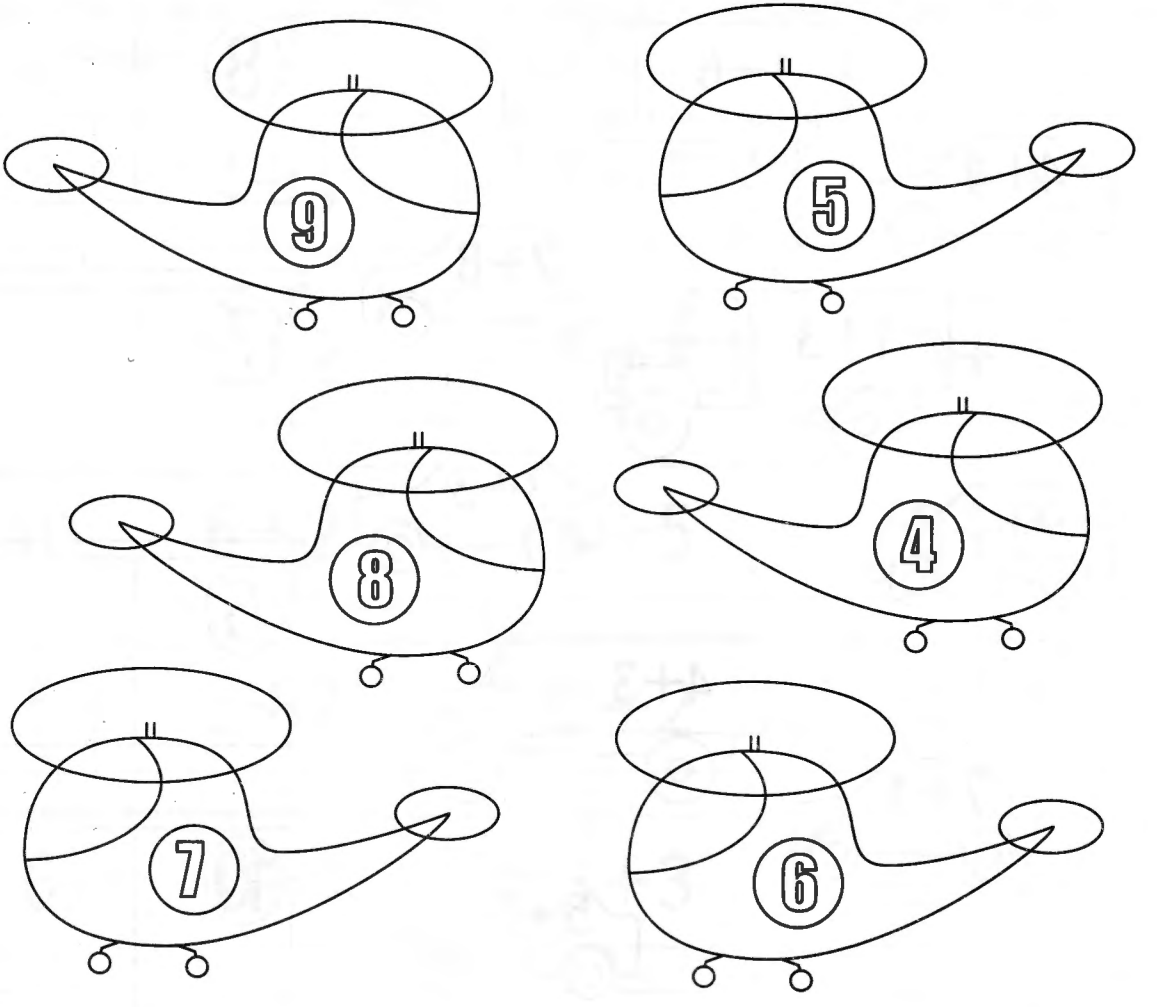

3+2	4+3	5+3
2+2	6+3	4+2

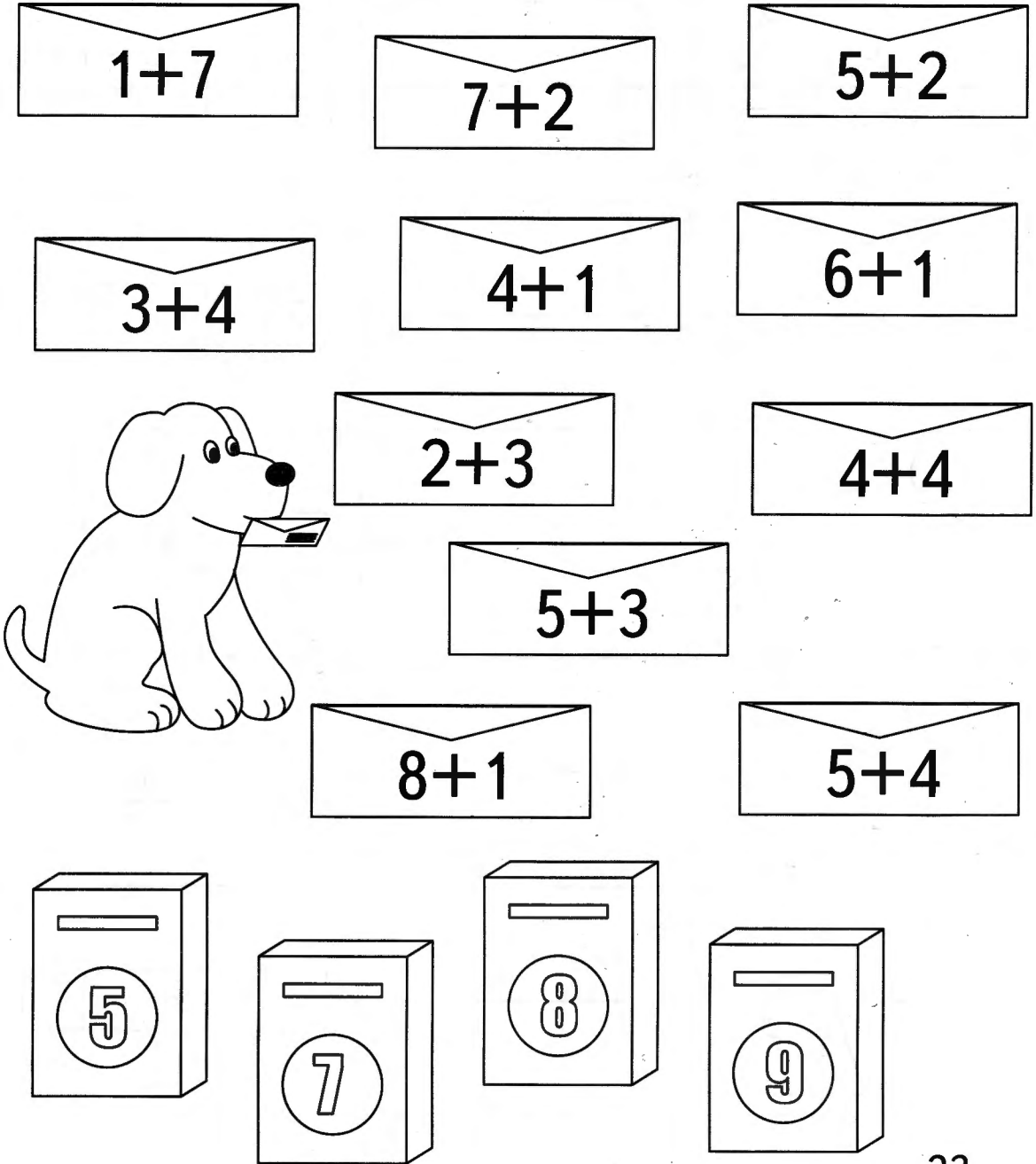

Отпусти письма в нужные почтовые ящики.

Дорисуй фигурки и реши примеры.

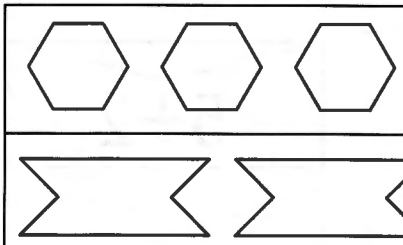	3 + 2 = 5
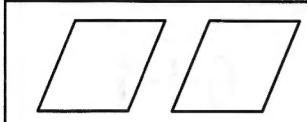	2 + 4 =
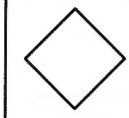	
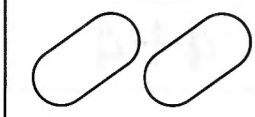	3 + 3 =
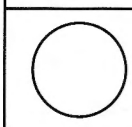	
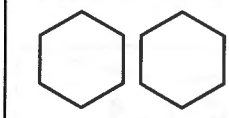	7 + 2 =
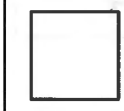	
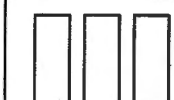	4 + 6 =
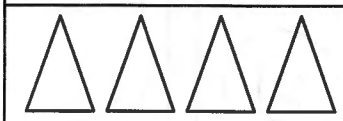	

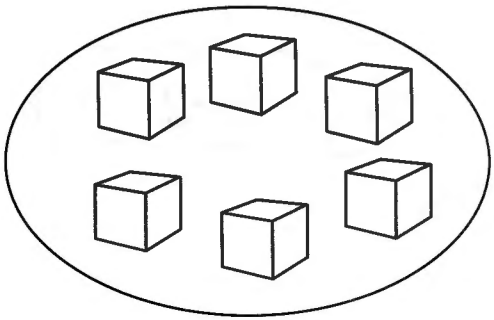

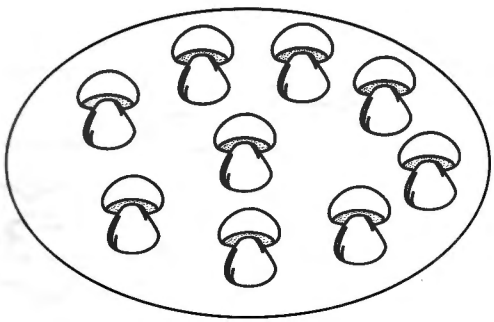

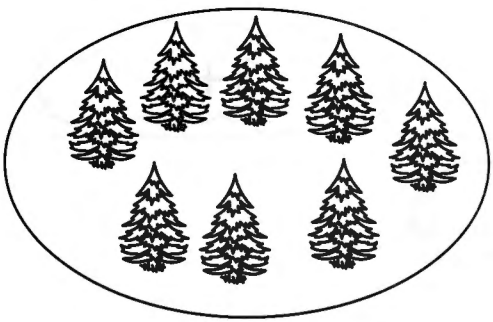

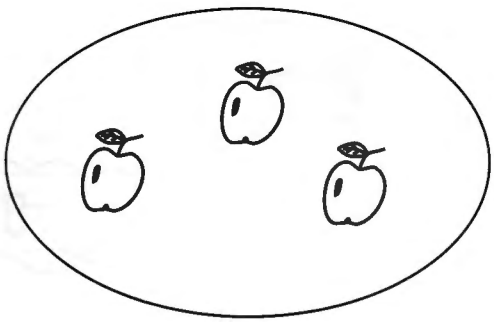

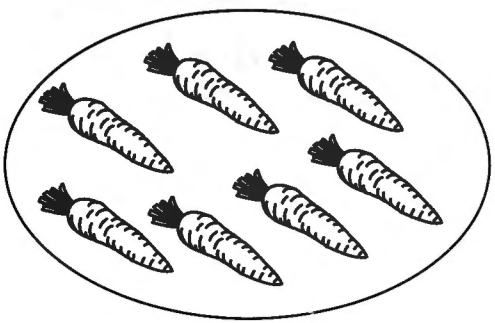

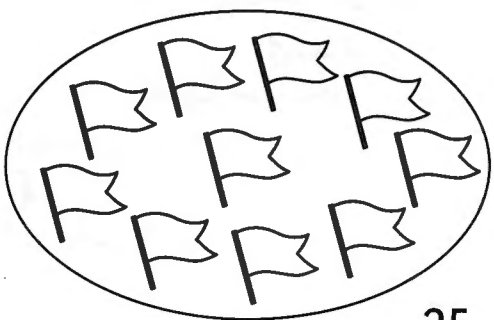

Реши примеры. Подбери к ним соответствующие рисунки. Впиши ответы в кружочки.

2 + 1 = ◯

4 + 2 = ◯

5 + 3 = ◯

6 + 3 = ◯

5 + 2 = ◯

7 + 3 = ◯

Соедини линиями примеры, у которых одинаковые ответы.

5+4

8+2

3+3

3+2

2+2

3+4

2+5

3+1

8+1

2+4

4+1

6+4

Дорисуй необходимое количество предметов и допиши примеры.

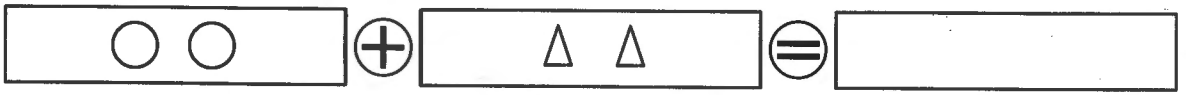

2	+	2	=	

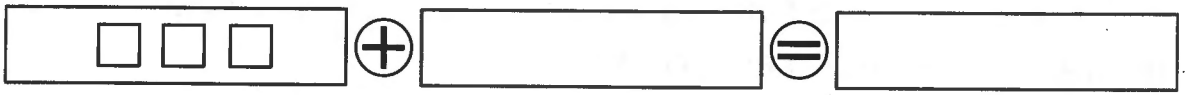

3	+	4	=	

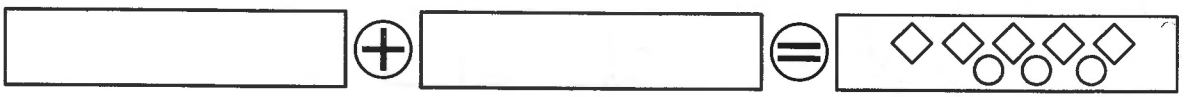

5	+	3	=	

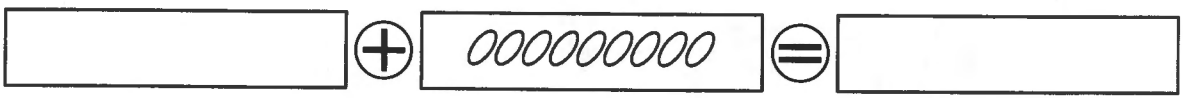

1	+	9	=	

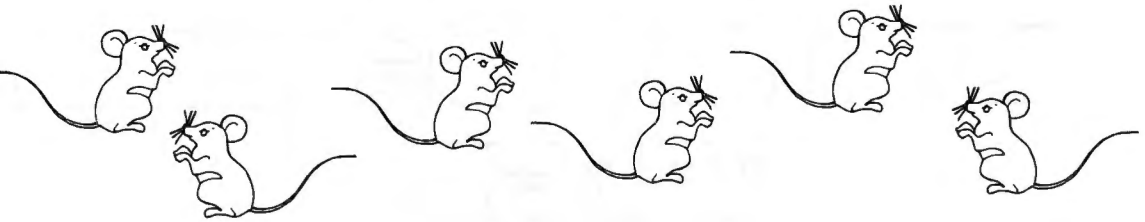

Сколько мышек смотрит налево? Сколько мышек смотрит направо? Сколько всего мышек?

	+		=	

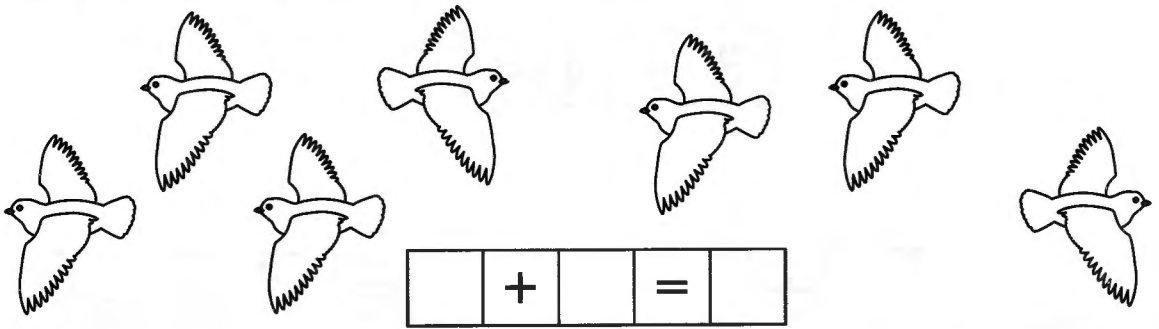

Сколько птичек летит налево? Сколько птичек летит направо? Сколько всего птичек?

	+		=	

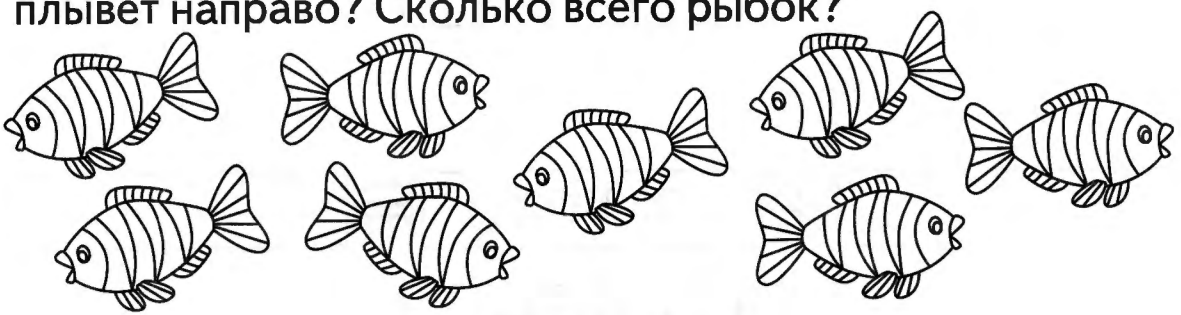

Сколько рыбок плывёт налево? Сколько рыбок плывёт направо? Сколько всего рыбок?

	+		=	

Какие числа нужно поставить в пустых кружочках?

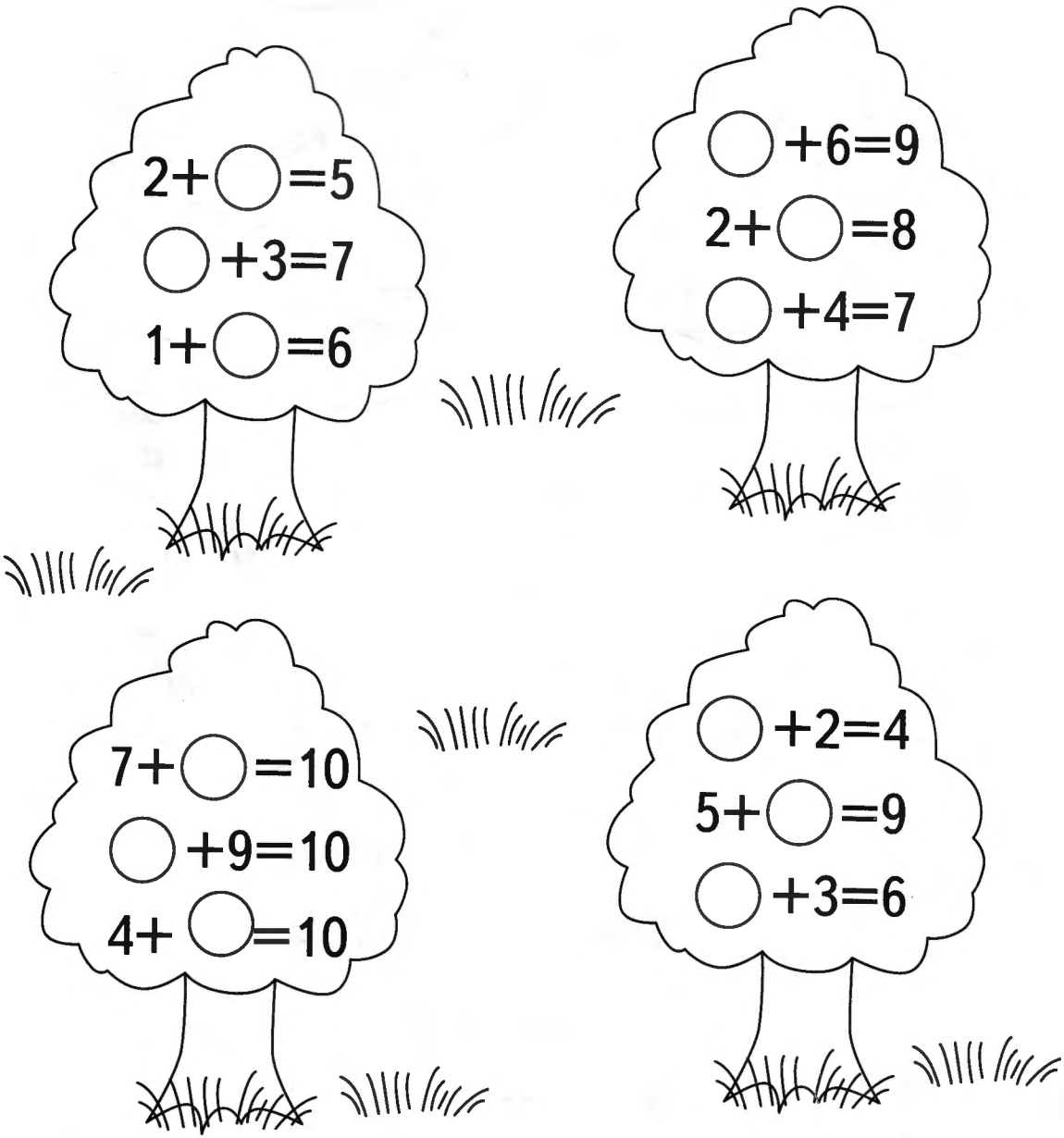

Глядя на эти рисунки, запиши примеры.

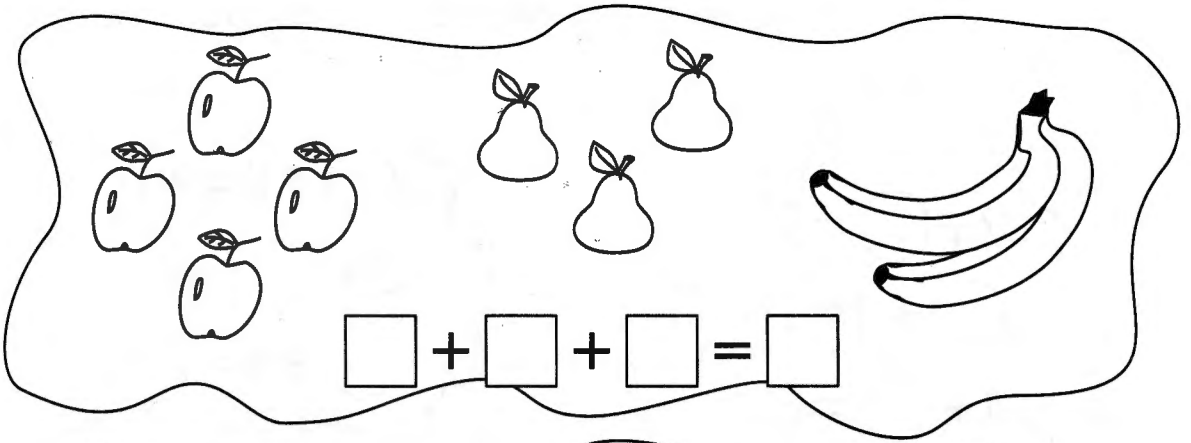

□ + □ + □ = □

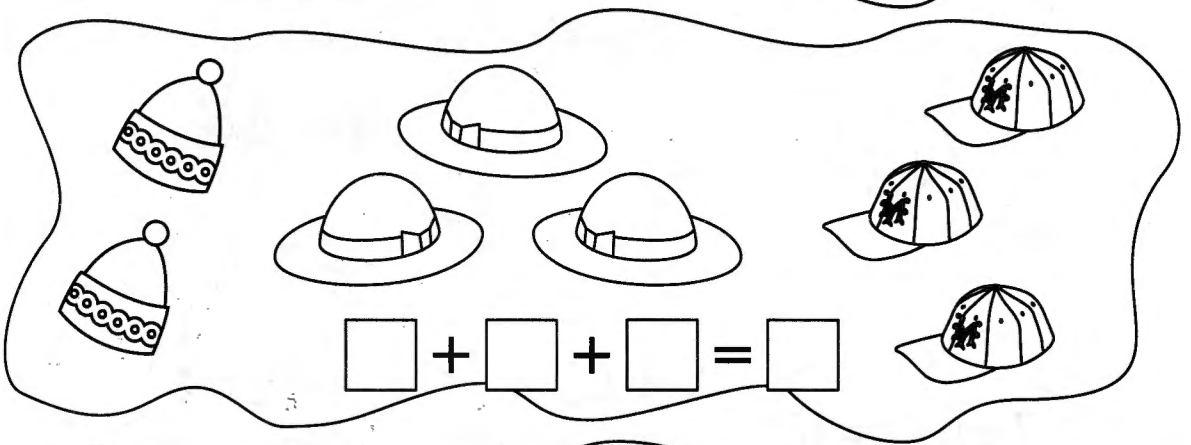

□ + □ + □ = □

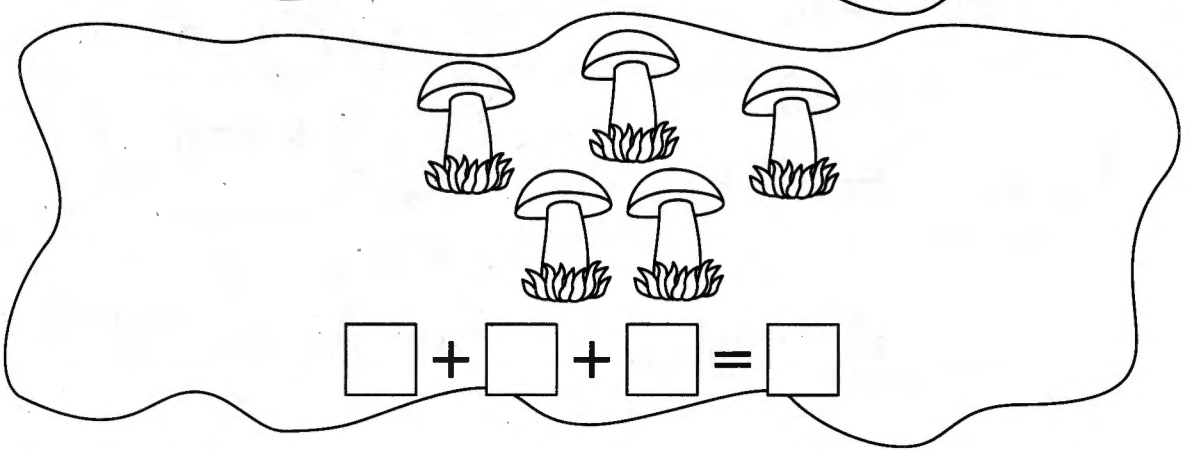

□ + □ + □ = □

Глядя на эти рисунки, запиши примеры.

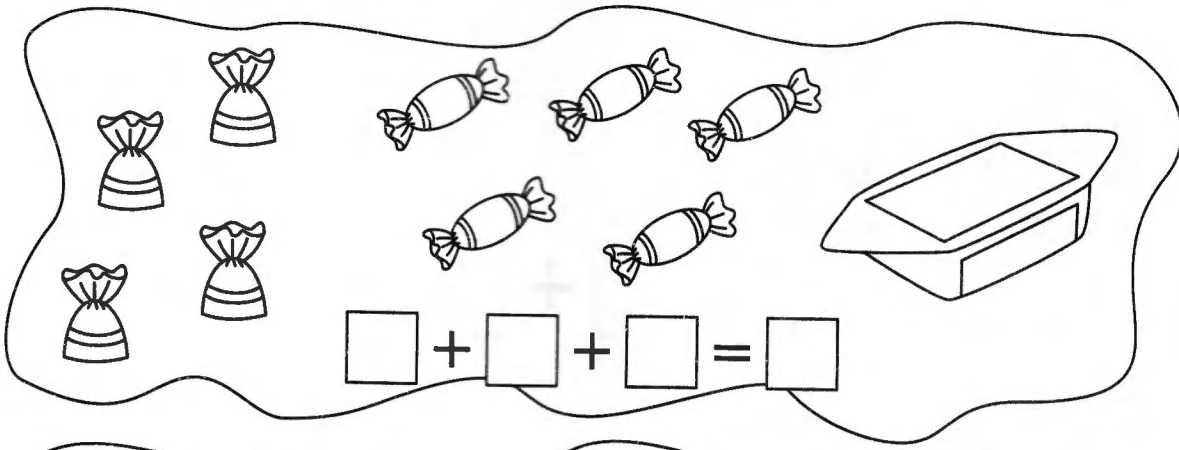

□ + □ + □ = □

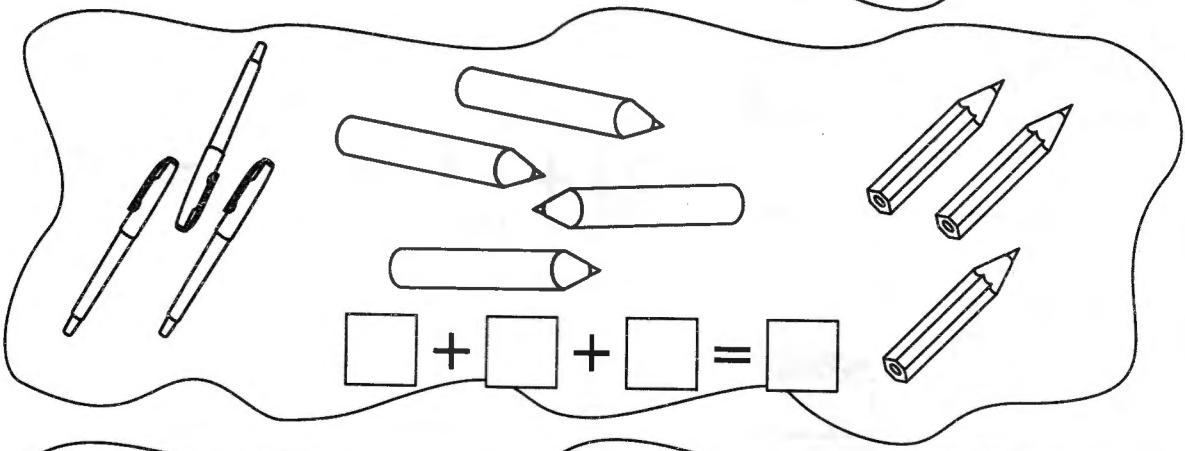

□ + □ + □ = □

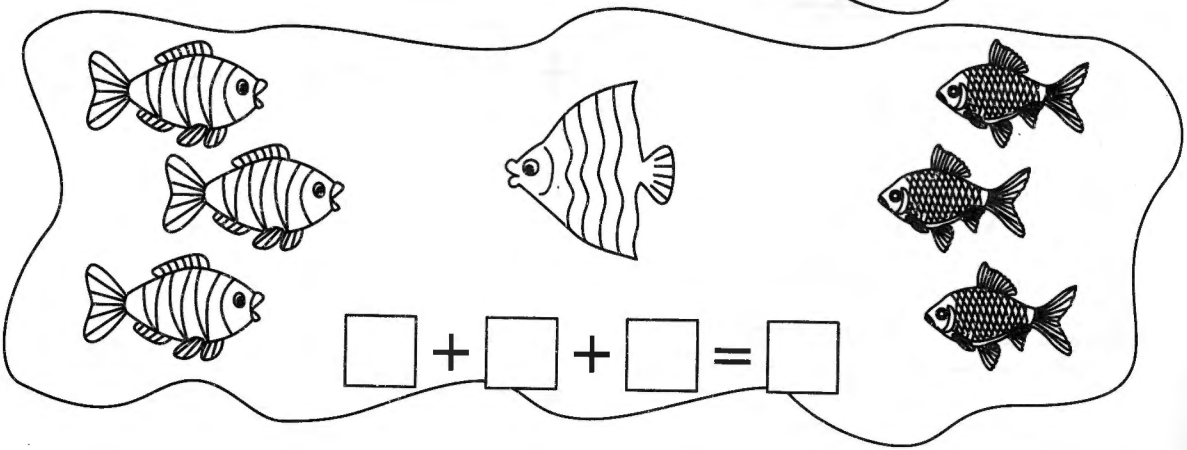

□ + □ + □ = □

Сколько весят продукты? Допиши примеры.

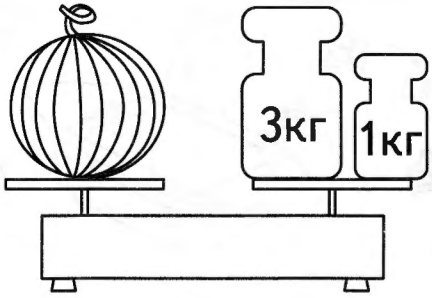

$\square + 3 + 1 = 8$

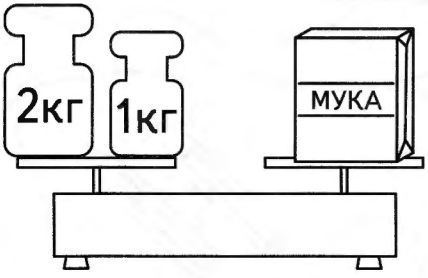

$2 + 1 + \square = 6$

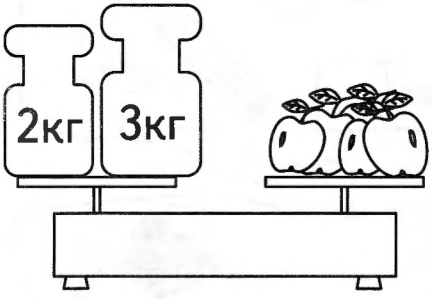

$2 + 3 + \square = 10$

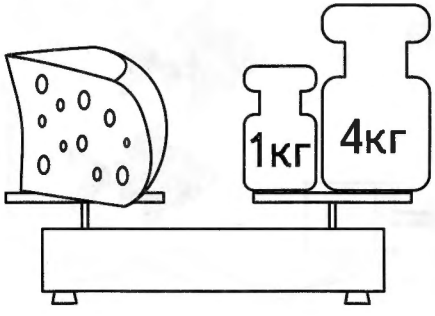

$\square + 1 + 4 = 10$

Серия «Математика»
Сложение.

ИП Бурдина С.В., г. Киров, ул. Проектная, 28
ОГРН 304434534600162
Адрес производства:
ОАО «Дом печати—ВЯТКА», г. Киров, ул. Московская, 122
Тел./факс (8332) 55-90-40, 55-87-61, 55-89-61
E-mail: burdina_kirov@mail.ru www.burdina-kirov.ru

Тираж 10 000 экз. Заказ № 4868. Арт. Д-762
© ИП Бурдина С.В.

ДОМ КНИГИ
"МОЛОДАЯ ГВАРДИЯ"
Сложение.
SBN Д-762
2000 N
3796630
Цена: 25 р.

«ОАО «Дом печати — ВЯТКА»